MatteLiST

Figur ganger figur

Hvert av disse symbolene står for ett av tallene fra 0-12

😡 · 😡 · 😡 = 💪	💔 · 💔 = 😬
😡 · 💩 = 💪	😡 · ⚽ = 📵
💔 · 💩 = 🧠	💔 · 😍 = 💔
💔 · 😡 = 😴	😍 · 📵 = 📵
😴 · 😡 = 🧠	😡 · 🤣 = 🤣
😡 · 😡 = 💩	🤣 · 💪 = 🤣

Kan du finne ut hvilke tall symbolene står for?